МІНІСТЕРСТВО ОСВІТИ І НАУКИ УКРАЇНИ

ХАРКІВСЬКИЙ НАЦІОНАЛЬНИЙ УНІВЕРСИТЕТ МІСЬКОГО ГОСПОДАРСТВА імені О. М. Бекетова

МЕТОДИЧНІ РЕКОМЕНДАЦІЇ

до організації самостійної роботи
та проведення практичних занять
з навчальної дисципліни

«ПРИКЛАДНА АЕРОЕКОЛОГІЯ»

(для студентів 3 курсу денної та заочної форм навчання спеціальності 183 – Технології захисту навколишнього середовища

Харків
ХНУМГ ім. О. М. Бекетова
2019

Методичні рекомендації до організації самостійної роботи та проведення практичних занять з навчальної дисципліни «Прикладна аероекологія» (для студентів 3 курсу денної та заочної форм навчання) – спеціальності 183 – Технології захисту навколишнього середовища / Харків. нац. ун-т міськ. госп-ва ім. О. М. Бекетова ; уклад.: В. Є. Бєкєтов, Г. П. Євтухова. – Харків : ХНУМГ ім. О. М. Бекетова, 2019. – 38 с.

Укладачі: В. Є. Бєкєтов, Г. П. Євтухова

Рецензенти:

Ф. В. Стольберг, доктор технічних наук, професор Харківського національного університету міського господарства імені О. М. Бекетова:

Ю. Л. Коваленко, кандидат технічних наук, доцент кафедри інженерної екології міст Харківського національного університету міського господарства імені О. М. Бекетова

Рекомендовано кафедрою інженерної екології міст, протокол № 8 від 11.03.2019.

ЗМІСТ

Передмова…… 4
1 Атмосфера. Забрудники атмосфери. Джерела викидів……... 5
1.1 Приклади розв'язання типових завдань та варіанти завдань до самостійної роботи студентів……..……..... 5
Контрольні питання……. 15
2 Нормування якості атмосферного повітря та система контролю якості атмосферного повітря…….. 17
2.1 Приклади розв'язання типових завдань та варіанти завдань до самостійної роботи студентів……..……... 17
Контрольні питання……. 25
3 Основи утворювання та процеси фомування викидів забруднювальних речовин в атмосферне повітря…….…..... 27
3.1 Приклади розв'язання типових завдань та варіанти завдань до самостійної роботи студентів……... 27
Контрольні питання……. 37
Список рекомендованої літератури…….. 38

ПЕРЕДМОВА

Дисципліна «Прикладна аероекологія», згідно з навчальним планом підготовки бакалавра, є фаховою, вибірковою і вивчається протягом чотирьох семестрів студентами денної форми навчання. Дисципліна складається з чотирьох модулів. Під час вивчення дисципліни студенти отримують знання та практичні навички з таких питань:

– визначення температури та тиску на будь-якій висоті у атмосфері;

– визначення щільності, вологості та інших властивостей газової суміші;

– виконання оцінки рівня забруднення атмосферного повітря;

– виконання порівняльної оцінки рівня забруднення атмосферного повітря в різних містах України та в різних районах міста;

– розрахунок кількості викидів в атмосферне повітря промисловими підприємствами, енергетичними установками та автотранспортом;

– пропонування заходів щодо покращення стану атмосферного повітря.

Згідно з навчальною програмою, практичні заняття передбачені за всіма модулями. Практичні заняття передбачають розгляд теоретичних питань та розв'язання тематичних задач.

Самостійна робота передбачає вивчення конспекту лекцій та додаткової літератури, а також виконання розрахункових завдань за лекційним матеріалом і курсового проекту та розрахунково-графічної роботи. Для контролю засвоєння матеріалу під час самостійної роботи після кожної теми наведені контрольні запитання.

Методичні рекомендації побудовані так:

1. Дається приклад вирішення практичних задач та теоретичні виклади, необхідні для розв'язання розрахункових завдань.
2. Надаються вихідні дані для розрахункових завдань самостійної роботи. Номер варіанту завдання визначається згідно з номером студента за списком групи.
3. Подаються питання для контролю засвоєння теоретичного матеріалу за тематикою змістового модуля.

1 Атмосфера. Забрудники атмосфери. Джерела викидів

1.1 Приклади розв'язання типових завдань та варіанти завдань до самостійної роботи студентів

Завдання 1. Визначити температуру атмосферного повітря на висоті 200 м над рівнем моря для стандартної атмосфери.

Температура атмосферного повітря на будь-якій висоті визначається з формулою стандартного температурного градієнту:

$$\frac{dT}{dH} = \frac{288 - 216,7}{10^3 \cdot 10,8} = 0,0066\frac{K}{м}, \qquad (1)$$

де $\frac{dT}{dH}$ – стандартний температурний градієнт, який дорівнює 0,006 6 К/м та показує, що із ростом висоти на 1м температура знижується на 0,006 6 К;

288 – температура атмосферного повітря на рівні моря, при N умовах (К);

216,7 – температура атмосферного повітря на верхній межі тропосфери, К;

$10,8 \cdot 10^3$ – верхня межа тропосфери, м.

Температуру на висоті 200 м можна визначити за рівнянням (1):

$$T = 288 - (0,0066 \cdot 200) = 286,68K$$

Варіанти до розрахунку завдання 1 подано в таблиці 1.

Таблиця 1 – Варіанти для розрахунку завдання 1

Номер варіанта	Висота Н, м	Номер варіанта	Висота Н, м
1	**2**	3	**4**
1	100	16	1 600
2	200	17	1 700
3	300	18	1 800
4	400	19	1 900
5	500	20	2 000
6	600	21	2 100
7	700	22	2 200
8	800	23	2 300
9	900	24	2 400
10	1 000	25	2 500
11	1 100	26	2 600
12	1 200	27	2 700
13	1 300	28	2 800
14	1 400	29	2 900
15	1 500	30	3 000

Завдання 2. Визначити атмосферний тиск для стандартної атмосфери на висоті 200 м.

Розв'язання

Атмосферний тиск на будь-якій висоті Н (тиск для стандартної атмосфери) визначається за міжнародною барометричною формулою:

$$\frac{dP}{dH} = 101{,}3 \cdot \left(1 - \frac{6{,}5 \cdot H}{288}\right)^{5{,}255} \text{ кПа}, \qquad (2)$$

де Н – висота, для якої визначається тиск, км;

101,3 – тиск над рівнем моря, кПа;

288 – температура атмосферного повітря над рівнем моря, К;

6,5 – температурний стандартний градієнт, К/км.

Тиск на висоті 200 м визначається за рівнянням (2):

$$\frac{dP}{dH} = 101{,}3 \cdot \left(1 - \frac{6{,}5 \cdot 0{,}2}{288}\right)^{5{,}255} = 98{,}67 \text{ кПа}$$

Вихідні дані для розрахунку завдання 2 такі ж самі, як для завдання 1 (треба визначити атмосферний тиск для стандартної атмосфери на будь-якій висоті).

Завдання 3. Під час підйому на висоту температура повітря знизилася на величину ΔT = 1,5 ºК. Як при цьому змінився тиск (атмосфера має стандартний температурний градієнт)?

Розв'язання

Користуючись стандартним температурним градієнтом, визначаємо висоту: $\Delta T = 0{,}006\,6 \cdot H$; $H = \Delta T/0{,}006\,6 = 1{,}5/0{,}006\,6 = 227{,}2$ м

Далі за формулою (2) визначаємо тиск на цій висоті:

$$\frac{dP}{dH} = 101{,}3 \cdot \left(1 - \frac{6{,}5 \cdot 0{,}227}{288}\right)^{5{,}255} = 98{,}59 \text{ кПа}$$

Змінення тиску (зменшення) на висоті становить:

$$\Delta P = 101{,}3 - 98{,}59 = 2{,}71 \text{ кПа}.$$

Варіанти для розрахунку завдання подано в таблиці 2.

Таблиця 2 – Варіанти для розрахунку завдання 3

Номер варіанта	ΔT, °К	Номер варіанта	ΔT, °К
1	8,0	16	27,3
2	10,5	17	27,8
3	11,0	18	28,3
4	12,2	19	31,2
5	12,7	20	32,4
6	13,8	21	34,6
7	14,5	22	34,9
8	15,9	23	35,2
9	16,1	24	39,6
10	17,0	25	39,8
11	18,8	26	40,6
12	21,9	27	43,5
13	23,0	28	49,5
14	24,3	29	45,9
15	25,5	30	46,8

Завдання 4. На деякій висоті дано атмосферний тиск P(H) (мм). Визначити висоту(км) і температуру(**°С, °К**) в даній точці на цій висоті.

Розв'язання цього завдання виконується за рівняннями (1) та (2).

Варіанти для розрахунку завдання 4 подано в таблиці 3.

Таблиця 3 – Варіанти для розрахунку завдання 4

Номер варіанта	P(H), мм Hg	Номер варіанта	P(H), мм Hg
1	733,3	16	710,0
2	716,0	17	320,0
3	600,0	18	360,0
4	250,0	19	390,0
5	311,0	20	435,0
6	690,0	21	465,0
7	540,0	22	486,0
8	480,0	23	515,0
9	200,0	24	538,0
10	180,0	25	586,0
11	290,0	26	615,0
12	310,0	27	639,0
13	410,0	28	498,0
14	510,0	29	275,0
15	610,0	30	488,0

Завдання 5. Дисперсний склад пилу заданий у вигляді таблиці із вказаними частками фракцій, які виражені у відсотках від загальної кількості.

Подати дисперсний склад пилу у вигляді:

1) двох таблиць, у яких вказати частку часток пилу за розміром крупніше (дрібніше) даного;

2) графіків: гістограма, диференціальна крива та інтегральна крива.

Вихідні дані для розв'язання завдання 1 подано в таблиці 4.

Таблиця 4 – Дисперсний склад пилу за фракціями

Розмір часток, мкм	0 – 5	5 – 10	10 – 20	20 – 30	30 – 40	40 – 50	>50
Фракційний склад, %	12	14	22	18	13	12	9

Розв'язання

1. Таблиця з розмірами пилу більш або менш даного виконується шляхом розрахунків. Для цього необхідна таблиця 4 (з розміром часток за фракціями). Наприклад:

$$100 - 12 = 88;\ 100 - (12 + 14) = 74;\ 100 - (12 + 14 + 22) = 52.$$

Розміри пилу подані в таблиці 5.

Таблиця 5 – Розмір часток пилу більш ніж даний

Розмір часток, мкм	> 5	> 10	> 20	> 30	> 40	> 50
Частка за розміром більше даного	88	74	52	34	21	9

Таблиця з розмірами пилу менше даного виконується за даними таблиці 5. Треба від 100 % відняти частку кожного розміру.

Наприклад: 100 – 88 = 12; 100 –74 = 26; 100 – 52 = 48. Розміри часток пилу подані в таблиці 6.

Таблиця 6 – Розмір часток пилу менше ніж даний

Розмір часток, мкм	< 5	< 10	< 20	< 30	< 40	< 50
Частка за розміром менше даного	12	26	48	66	79	91

2.

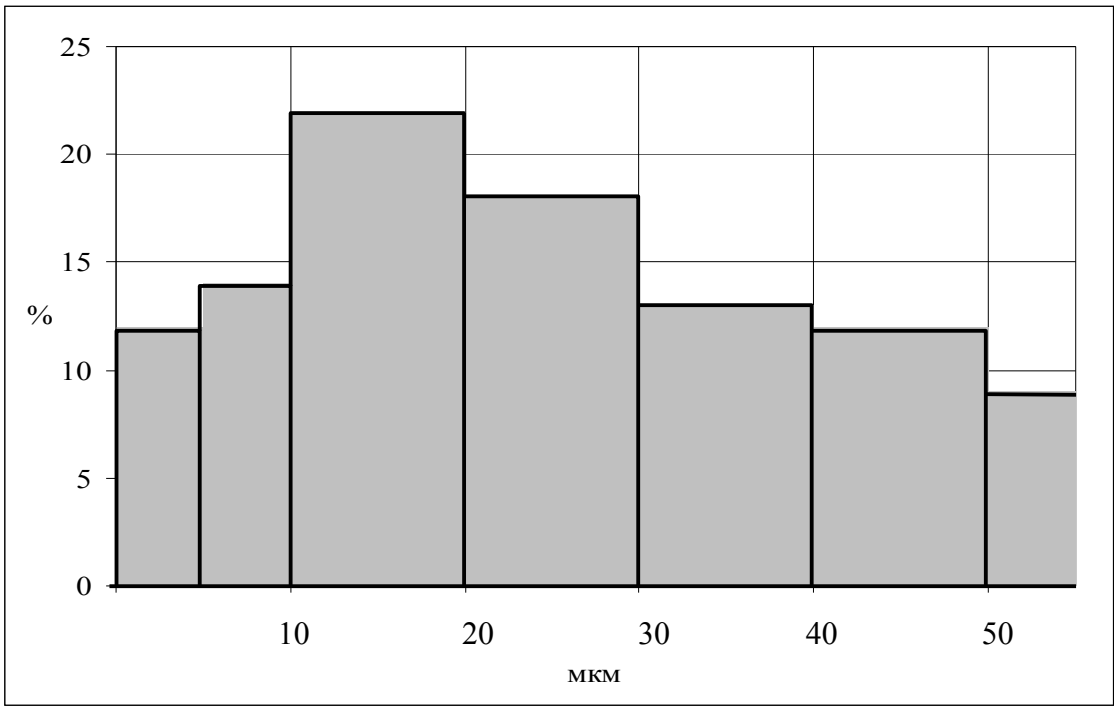

Рисунок 1 – Гістограма

Для того щоб показати дисперсний склад пилу у вигляді *гістограми,* на вісі ординат відкладаємо фракційний состав пилу у %, а вздовж вісі абсцис – розмір фракції (дані у табл. 4).

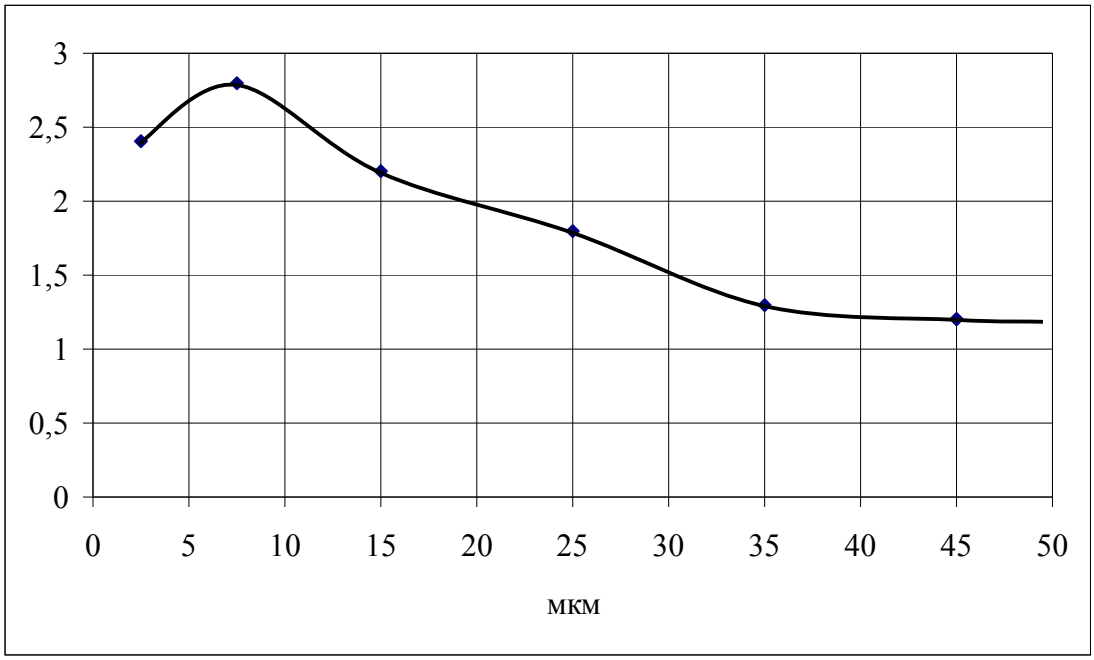

Рисунок 2 – Диференціальна крива

Для побудови д*иференціальної кривої* треба визначити значення, які відкладатимемо по вісях x і y. Вздовж вісі абсцис відкладаємо середній розмір фракції (суму мінімального та максимального розміру даної фракції розділену на два). Наприклад:

$$\left(\frac{0+5}{2} = 2{,}5; \frac{5+10}{2} = 7{,}5; \frac{10+20}{2} = 15 \right) \tag{3}$$

На осі ординат відкладаємо число, яке розраховується таким чином: відсоткова частка фракції ділиться на різницю максимального та мінімального розмірів даної фракції:

$$\left(\frac{12}{5-0} = 2{,}4; \frac{14}{10-5} = 2{,}8; \frac{22}{20-10} = 2{,}2 \right) \tag{4}$$

Диференціальна крива зображена на рисунку 2.

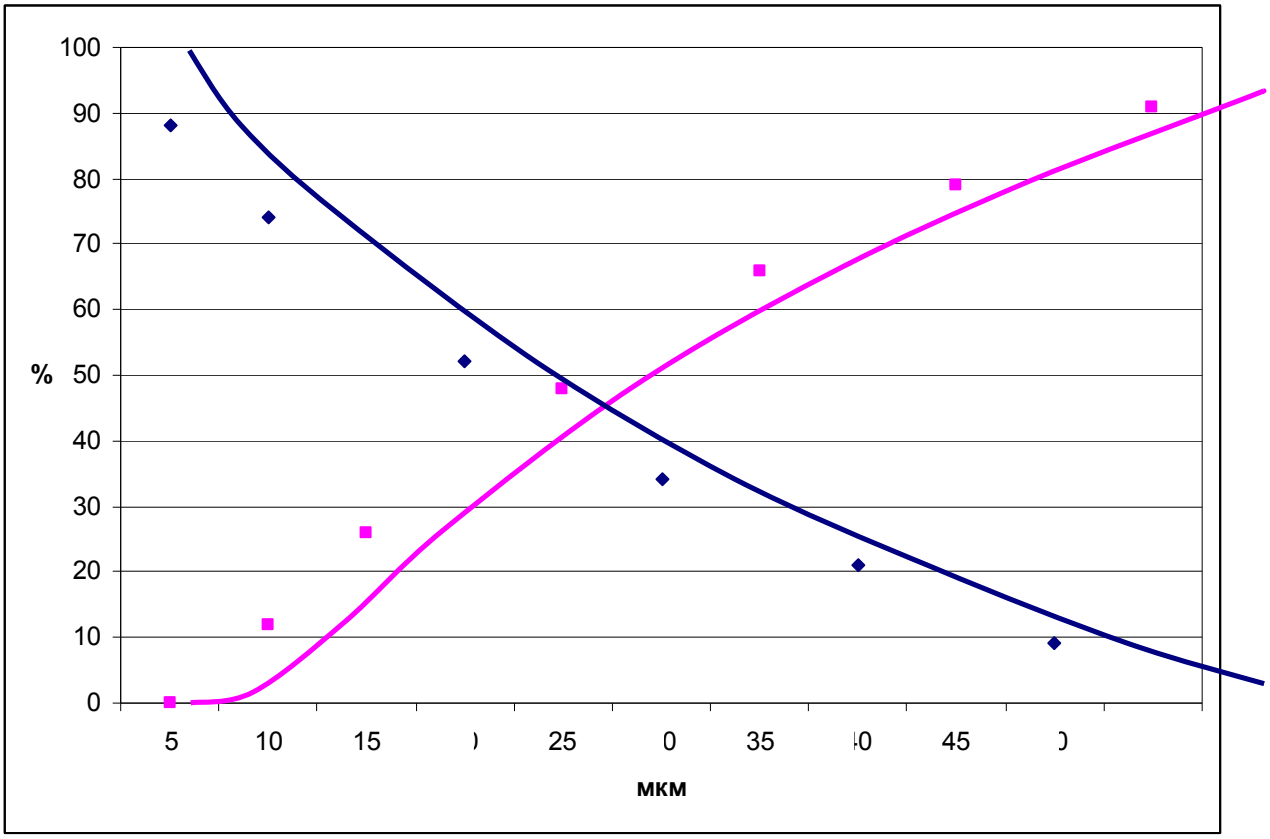

Рисунок 3 – Інтегральні криві

Для побудови *інтегральної кривої* треба використовувати таблиці 5 і 6. Уздовж осі абсцис відкладаємо величину діаметра часток пилу. На осі ординат – частку частинок пилу за розміром більше ($R_{dч}$) (табл. 5) або менше ($D_{dч}$) даного (табл. 6).

Варіанти для розрахунку завдання 5 подано в таблиці 7.

Таблиця 7 – Варіанти для розрахунку завдання 1

Номер варіанта	Дисперсний склад пилу								
1	**2**								
1	Вміст фракції, %	5	10	15	26	20	10	8	6
	Розмір часток, мкм	0 – 5	5– 10	10 –12	12 –20	20 – 30	30 – 40	40 – 50	>50
2	Вміст фракції, %	8	15	12	25	20	10	5	5
	Розмір часток, мкм	0 – 5	5 – 10	10 – 12	12 – 20	20 – 30	30 – 40	40 – 50	>50
3	Вміст фракції, %	5	5	15	35	16	10	8	6
	Розмір часток, мкм	0 – 10	10 – 15	15 – 20	20 – 25	25 – 30	30 – 40	40 – 50	>50
4	Вміст фракції, %	5	3	5	16	37	20	8	6
	Розмір часток, мкм	0 – 10	10 – 15	15 – 20	20 – 25	25 – 30	30 – 40	40 – 50	>50
5	Вміст фракції, %	2	2	5	15	37	25	8	6
	Розмір часток, мкм	0 – 5	5 – 10	10 – 20	20 – 25	25 – 30	30– 40	40– 50	>50
6	Вміст фракції, %	2	4	25	30	15	10	8	6
	Розмір часток, мкм	0 – 5	5 – 10	10 – 20	20 – 25	25 – 30	30 – 40	40 – 50	>50
7	Вміст фракції, %	2	5	50	20	10	5	2	6
	Розмір часток, мкм	0 – 5	5 – 10	10 – 20	20 – 30	30 – 40	40 – 50	50 – 55	>55
8	Вміст фракції, %	5	12	40	20	10	5	2	6
	Розмір часток, мкм	0 – 5	5 – 10	10 – 15	15 – 30	30 – 40	40 – 50	50 – 55	>55
9	Вміст фракції, %	5	22	35	20	5	5	2	6
	Розмір часток, мкм	0 – 5	5 – 15	15 – 20	20 – 30	30 – 35	35 – 45	45 – 55	>55
10	Вміст фракції, %	5	35	25	15	5	5	4	6
	Розмір часток, мкм	0 – 5	5 – 10	10 – 20	20 – 30	30 – 35	35 – 45	45 – 55	>55
11	Вміст фракції, %	10	42	20	10	5	3	4	6
	Розмір часток, мкм	0 – 5	5 – 10	10 – 15	15 – 20	20 – 25	25 – 30	30 – 45	>45
12	Вміст фракції, %	5	20	35	30	5	2	1	2
	Розмір часток, мкм	0 – 5	5 – 15	15 – 20	20 – 30	30 – 40	40 – 50	50 – 55	>55

Продовження таблиці 7

1	2								
13	Вміст фракції, %	2	20	15	30	25	5	1	2
	Розмір часток, мкм	0 – 5	5 – 20	20 – 25	25 – 30	30 – 40	40 – 50	50 – 55	>55
14	Вміст фракції, %	2	12	8	15	35	20	5	3
	Розмір часток, мкм	0 – 5	5 – 20	20 – 25	25 – 30	30 – 35	35 – 50	50 – 55	>55
15	Вміст фракції, %	2	5	30	30	15	10	5	3
	Розмір часток, мкм	0 – 5	5 – 10	10 – 25	25 – 30	30 – 35	35 – 45	45 – 50	>50
16	Вміст фракції, %	5	8	25	25	20	10	2	5
	Розмір часток, мкм	0 – 5	5 – 10	10 – 20	20 – 25	25 – 35	35 – 45	45 – 50	>50
17	Вміст фракції, %	2	7	15	34	20	15	2	5
	Розмір часток, мкм	0 – 5	5 – 10	10 – 15	15 – 20	20 – 25	25 – 45	45 – 50	>50
18	Вміст фракції, %	2	10	37	20	10	15	2	4
	Розмір часток, мкм	0 – 5	5 – 10	10 – 15	15 – 20	20 – 25	25 – 45	45 – 50	>50
19	Вміст фракції, %	5	10	15	26	20	10	8	6
	Розмір часток, мкм	0 – 5	5 – 10	10 – 12	12 – 20	20 – 30	30 – 40	40 – 50	>50
20	Вміст фракції, %	8	15	12	25	20	10	5	5
	Розмір часток, мкм	0 – 5	5 – 10	10 – 12	12 – 20	20 – 30	30 – 40	40 – 50	>50
21	Вміст фракції, %	5	5	15	35	16	10	8	6
	Розмір часток, мкм	0 – 10	10 – 15	15 – 20	20 – 25	25 – 30	30 – 40	40 – 50	>50
22	Вміст фракції, %	5	3	5	16	37	20	8	6
	Розмір часток, мкм	0 – 10	10 – 15	15 – 20	20 – 25	25 – 30	30 – 40	40 – 50	>50
23	Вміст фракції, %	2	2	5	15	37	25	8	6
	Розмір часток, мкм	0 – 5	5 – 10	10 – 20	20 – 25	25 – 30	30 – 40	40 – 50	>50
24	Вміст фракції, %	2	4	25	30	15	10	8	6
	Розмір часток, мкм	0 – 5	5 – 10	10 – 20	20 – 25	25 – 30	30 – 40	40 – 50	>50
25	Вміст фракції, %	2	5	50	20	10	5	2	6
	Розмір часток, мкм	0 – 5	5 – 10	10 – 20	20 – 30	30 – 40	40 – 50	50 – 55	>55

Завдання 6. Дано: d_m = 13 мкм; $d_{84,1}$ = 5 мкм. Визначити кількість часток пилу з будь-яким з розміром $d_ч$ = 6 мкм; $d_ч$ = 18 мкм.

Розв'язання

Кількість часток пилу з розміром $d_ч$ визначається за формулою:

$$\zeta_ч = \frac{100}{\sqrt{2\pi} \cdot \lg\sigma_ч} \cdot e^{-\frac{\lg^2\left(\frac{d_x}{d_m}\right)}{2 \cdot \lg^2\sigma_ч}} \qquad (5)$$

де $\lg\sigma_ч$ – середнє квадратичне відхилення, визначається за формулою:

$$\lg\sigma_ч = \lg d_m - \lg d_{84,1} = \lg d_{15,9} - \lg d_m \qquad (6)$$

d_m – медіанний розмір часток пилу;

$d_{84,1}$ – розмір часток пилу, при якому 84,1% часток мають розмір менший за d_m;

$d_{15,9}$ – розмір часток пилу, при якому 15,9 % часток мають розмір більший за d_m;

$d_ч$ – розмір часток пилу, кількість яких треба визначити.

Приклад розв'язання завдання

За формулою (6) визначаємо $\lg\sigma_ч$;

$\lg\sigma_ч = \lg d_m - \lg d_{84,1} = \lg 13 - \lg 5 = 0{,}414$, $\qquad \lg^2\sigma_ч = 0{,}414^2 = 0{,}172$.

За формулою (5) визначаємо кількість часток з розміром 6 мкм:

$$\zeta_6 = \frac{100}{\sqrt{2\pi} \cdot \lg\sigma_ч} \cdot e^{-\frac{\lg^2\left(\frac{d_x}{d_m}\right)}{2 \cdot \lg^2\sigma_ч}} = \frac{100}{\sqrt{3{,}14 \cdot \lg 0{,}414}} \cdot e^{-\frac{\lg^2\frac{6}{13}}{2 \cdot \lg^2 0{,}172}} = 0{,}964 \cdot e^{-0{,}330} = 0{,}964 \cdot 0{,}72 = 0{,}694.$$

$$\zeta_{18} = \frac{100}{\sqrt{2\pi} \cdot \lg\sigma_ч} \cdot e^{-\frac{\lg^2\left(\frac{d_x}{d_m}\right)}{2 \cdot \lg^2\sigma_ч}} = \frac{100}{\sqrt{3{,}14 \cdot \lg 0{,}414}} \cdot e^{-\frac{\lg^2\frac{618}{13}}{2 \cdot \lg^2 0{,}172}} = 0{,}964 \cdot e^{-0{,}058} = 0{,}964 \cdot 0{,}943 = 0{,}909$$

Варіанти до розрахунку завдання 6 подано в таблиці 8 – Визначити кількість часток пилу з розміром $d_ч$ = 6 мкм і $d_ч$ = 18 мкм.

Таблиця 8 – Вихідні дані для розрахунку завдання 6

Номер варіанта	d_m	$d_{15,9}$	$d_{84,1}$	Номер варіанта	d_m	$d_{15,9}$	$d_{84,1}$
1	2	3	4	5	6	7	8
1	12		5	16	12	19	
2	13		6	17	13	18	
3	14		7	18	14	17	
4	15		8	19	15	16	
5	16		9	20	16	15	
6	17		10	21	17	14	
7	18		11	22	18	13	
8	19		12	23	19	12	
9	20		13	24	20	11	
10	21		14	25	21	10	
11	22		15	26	22	9	
12	23		16	27	23	8	
13	24		17	28	24	7	
14	25		18	29	25	6	
15	26		19	30	26	5	

Завдання 7. Визначити щільність газової суміші за нормальних умов, склад якої задано у частках об'єму: $r_{N2} = 0,8$; $r_{O2} = 0,11$; $r_{CO2} = 0,09$. Температура газу $T_г = 273К$, атмосферний тиск P = 101 000 Па.

Розв'язання

Щільність газової суміші визначається за формулою:

$$\rho_{СМ} = q_1 \cdot \rho_1 + q_2 \cdot \rho_2 + ... + q_n \cdot \rho_n, \frac{кг}{м^3} \quad (7)$$

де q_1 – масова частка компоненту, який входить до складу газової суміші;

$\rho_1, \rho_2 ... \rho_n$ – щільність компоненту суміші, яка визначається за рівнянням Клапейрона-Менделєєва:

$$PV = \frac{m}{M} \cdot RT, \quad \rho = \frac{P \cdot M}{R \cdot T} \quad (8)$$

де R – газова постійна = 8,314;

P – атмосферний тиск, кПа;

M – молекулярна маса компоненту суміші;

T – температура газової суміші, К.

Склад газу в частках маси визначається за формулою:

$$q_i = r_i \frac{M_i}{M_{см}} \quad (9)$$

де q_i – частка компоненту в частках маси;

r_i – частка компоненту, який входить до складу газу в частках об'єму;

$M_{см}$ – молекулярна маса газової суміші;

M_i – молекулярна маса компоненту, що входить до складу газу.

До складу газової суміші входять азот, кисень та діоксид вуглецю:

$M_{N2} = 14 \cdot 2 = 28; M_{O2} = 16 \cdot 2 = 32; M_{CO2} = 12 + 16 \cdot 2 = 44$.

M_{N2}= 0,8·28 = 22,4; M_{O2} = 0,11·32 = 3,52;

M_{CO2} = 0,09·44 = 3,96;

$M_{см}$ = 22,4 +3,52 +3,96 = 29,88.

За рівнянням (8,9) визначаємо щільність компоненту суміші та масову частку компоненту суміші:

q_{N2} = 0,8·28/29,88 = 0,75 $\rho_{N2} = \frac{P \cdot M}{R \cdot T} = \frac{100000 \cdot 28}{8314 \cdot 273} = 1{,}23$;

q_{O2} = 0,11·32/29,88 = 0,118 $\rho_{O2} = \frac{P \cdot M}{R \cdot T} = \frac{100000 \cdot 32}{8314 \cdot 273} = 1{,}409$;

q_{CO2} = 0,09·44/29,88 = 0,132 $\rho_{CO2} = \frac{P \cdot M}{R \cdot T} = \frac{100000 \cdot 44}{8314 \cdot 273} = 1{,}936$;

$\rho_{см}$ = 0,75·1,23 + 0,118·1,409 + 0,132 · 1,936 = 1,344 кг/м^3.

Варіанти до розрахунку завдання 7 подано у таблиці 9

Таблиця 9 – Вихідні дані для розрахунку завдання 7

Номер варіанта	r_{N2}	r_{O2}	r_{CO2}	Номер варіанта	r_{N2}	r_{O2}	r_{CO2}
1	79	10	11	16	77	10	13
2	78	11	11	17	76	11	13
3	76	12	12	18	75	14	11
4	75	13	12	19	74	12	14
5	80	10	10	20	76	10	14
6	79	11	10	21	77	13	10
7	77	11	12	22	78	12	10
8	78	10	12	23	80	8	12
9	76	13	11	24	74	11	15
10	75	11	14	25	78	10	12
11	78	11	11	26	81	9	10
12	77	12	11	27	81	10	9
13	79	11	10	28	74	14	12
14	74	13	13	29	75	10	15
15	75	12	13	30	80	12	8

Контрольні питання

1. Склад і будова атмосфери Землі.
2. Дати визначення терміна атмосфера?
3. Які функції виконує атмосфера?
4. Навести приклади антропогенних та природних джерел викидів, класифікувати антропогенні джерела.
5. Поясніть, що таке фізичне забруднення атмосфери (види, приклади).

6. Що таке хімічне забруднення атмосфери? Дайте пояснення.

7. Поясніть, що таке трансформація домішок в атмосфері?

8. Дайте визначення первинної та вторинної домішки.

9. Дайте характеристику основних забруднюючих речовин.

10. Трансформація в атмосфері з'єднань азоту, сірки та вуглецю; навести приклади хімічних реакцій.

11. Для чого потрібно знати властивості пилу і газів?

12. Перелічіть властивості пилу.

13. Назвіть основні властивості газів.

14. За допомогою яких способів можна задати дисперсний склад пилу?

15. На що впливає абразивність пилу в апаратах очищення газів?

16. Як класифікують пил за аутогезійними властивостями (злипання)?

17. За якими критеріями пил поділяють на сипучий або не сипучий?

18. Дайте визначення поняття медіанний розмір часток пилу.

19. Поясніть, які параметри газової суміші можна визначити в будь-якій точці за і-Д діаграмою.

20. Якими засобами можна завдати вологість газу, що таке відносна вологість?

2 Нормування якості атмосферного повітря та система контролю якості атмосферного повітря

1.2 Приклади розв'язання типових завдань та варіанти завдань до самостійної роботи студентів

Завдання 1. Виконати оцінку рівня забруднення атмосферного повітря за такими даними (табл. 10):

Таблиця 10 – Вихідні дані

Найменування забр. речовини	Фактична концентрація,мг/м^3	ГДК м.р.,мг/м^3	Оцінка
Двоокис азоту	0,21	*0,2*	–
Ацетон	0,33	*0,35*	+
Двоокис сірки	0,47	*0,5*	+
Сірководень	0,0076	*0,008*	+
Примітка. якщо ГДК не перевищується, у графі «Оцінка» ставити (+), якщо перевищується ГДК ставити (–).			

Розв'язання

Для виконання оцінки необхідно :

- заповнити графу ГДК, порівняти значення фактичної концентрації з її ГДК (граничнодопустимою концентрацією) і поставити знак у графу «оцінка» (+) або (–). Якщо для речовини відсутнє значення ГДК, треба користуватися ОБРД (тимчасовим санітарно-гігієнічним нормативом, який називається орієнтовно безпечний рівень дії);
- врахувати ефект сумації. Для цього з переліку речовин знайти групи сумації і перевірити таке рівняння C_1 / ГДК$_1$ + C_2 / ГДК$_2$ ≤ 1.

У переліку речовин є дві групи сумації, це: двоокис азоту та двоокис сірки; сірководень та двоокис сірки;

Розраховуємо коефіцієнт комбінованої дії:

$$C_1/ГДК_1 + C_2/ГДК_2 \leq 1 \qquad (10)$$

$$0,15/0,2 + 0,47/0,5 = 0,75 + 0,94 = 1,69$$

$$0,0076/0,008 + 0,47/0,5 = 0,95 + 0,94 = 1,89$$

За результатами розрахунку робимо висновок, що рівень забруднення атмосферного повітря перевищує санітарні норми за ефектом сумації, оскільки коефіцієнт комбінованої дії більш 1.

Варіанти для розрахунків завдання 1 подано у таблиці 11.

Таблиця 11 – Вихідні дані до завдання 1

Номер варіанта	Назва забруднюючої речовини	Фактична концентрація, мг/м^3	ГДКм.р. мг/м^3	Оцінка (+) – задовільна (–) – незадовільна
1	2	3	4	5
1	Ацетон	0,33		
	Фенол	0,009		
	Аміак	0,19		
2	Сірководень	0,007		
	Аміак	0,18		
	Азоту двоокис	0,2		
3	Сірководень	0,006		
	Ангідрид сірчаний	0,45		
	Фенол	0,009		
4	Сірководень	0,005		
	Аміак	0,18		
	Формальдегід	0,034		
5	Ацетон	0,33		
	Фенол	0,009		
	Аміак	0,19		
6	Сірководень	0,007		
	Аміак	0,18		
	Азоту двоокис	0,2		
7	Сірководень	0,006		
	Ангідрид сірчаний	0,45		
	Фенол	0,009		
8	Сірководень	0,005		
	Аміак	0,18		
	Формальдегід	0,034		
9	Оксид вуглецю	4,8		
	Фенол	0,007		
	Ангідрид сірчаний	0,44		

Продовження таблиці 11

1	2	3	4	5
10	Ацетон	0,33		
	Оксид свинцю	0,0009		
	Ангідрид сірчаний	0,39		
11	Ацетон	0,33		
	Фенол	0,009		
	Аміак	0,19		
12	Сірководень	0,007		
	Аміак	0,18		
	Азоту двоокис	0,2		
13	Сірководень	0,006		
	Ангідрид сірчаний	0,45		
	Фенол	0,009		
14	Сірководень	0,005		
	Аміак	0,18		
	Формальдегід	0,034		
15	Ацетон	0,33		
	Оксид свинцю	0,0009		
	Ангідрид сірчаний	0,39		
16	Ацетон	0,33		
	Оксид свинцю	0,0009		
	Ангідрид сірчаний	0,39		
17	Аміак	0,17		
	Формальдегід	0,034		
	Ацетон	0,34		
18	Ангідрид сірчаний	0,47		
	Азоту двоокис	016		
	Сірководень	0,007		
19	Ацетон	0,29		
	Сірководень	0,007		
	Ангідрид сірчаний	0,48		
20	Аміак	0,18		
	Сірководень	0,008		

	Ацетон	0,32		
21	Ангідрид сірчаний	0,47		
	Сірководень	0,007		
	Фенол	0,008		
22	Аміак	0,17		
	Формальдегід	0,034		
	Ацетон	0,34		
23	Ангідрид сірчаний	0,47		
	Азоту двоокис	016		
	Сірководень	0,007		
24	Ацетон	0,29		
	Сірководень	0,007		
	Ангідрид сірчаний	0,48		
25	Аміак	0,18		
	Сірководень	0,008		
	Ацетон	0,32		

Завдання 2. Виконати розрахунок статистичних характеристик рівня забруднення атмосферного повітря по даним спостережень на посту Харківського гідрометеоцентру для таких забруднюючих речовин: оксид вуглецю, ангідрид сірчаний та пил (вихідні дані подані у табл. 12.):

– середньоарифметичне значення, мг/м^3 ($\bar{q}$);

– середньоквадратичне відхилення концентрації від середньоарифметичного (σ);

– коефіцієнт варіації (V);

– індекс забруднення атмосфери окремою речовиною (I_i);

– комплексний індекс забруднення атмосфери (I_n).

Таблиця 12 – Вихідні дані для розрахунку завдання 1

Забруднююча речовина	Концентрація, (q) мг/м^3									
CO	2,9	3,1	1,95	4,7	2,3	3,3	4,8	2,85	4,1	4,6
Пил	0,1	0,35	0,2	0,29	0,23	0,41	0,38	0,28	0,47	0,32
SO_2	0,22	0,35	0,41	0,17	0,21	0,32	0,28	0,42	0,28	0,33

Розрахунок $\overline{q}$ виконується за формулою:

$$\overline{q} = \sum_{i=1}^{n} q_i / n \tag{11}$$

де n – кількість разових концентрацій.

Середньоквадратичне відхилення концентрації від середньоарифметичного (σ) розраховується за формулою:

$$\sigma = \sqrt{\sum_{i=1}^{n} (q_i - \overline{q})^2 /(n-1)} \tag{12}$$

Коефіцієнт варіації (V) розраховується за формулою:

$$V = \frac{\sigma}{\overline{q}} \tag{13}$$

Індекс забруднення атмосфери окремою речовиною розраховується за формулою:

$$\mathrm{I}_i = (\frac{\overline{q}}{ГДК_{с.с.}})^{c_i} \tag{14}$$

де c_i – константа. яка має значення залежно від класу небезпеки речовини:

1 кл. – 1,7; 2 кл. – 1,3; 3 кл. – 1,0; 4 кл. – 0,9. Ця константа дозволяє призвести ступінь шкідливості і-тої речовини до ступеню шкідливості діоксиду сірки.

Комплексний індекс забруднення атмосфери розраховується за формулою:

$$\mathrm{I}_n = \sum_{i=1}^{n} \mathrm{I}_i \tag{15}$$

де n – кількість речовин, за якими розраховується індекс забруднення, I_i.

Варіанти для розрахунку завдання 1 подано в таблиці 13. Виконати розрахунок статистичних характеристик рівня забруднення атмосферного повітря по даним спостережень на посту Харківського гідрометеоцентру.

Таблиця 13 – Вихідні дані для завдання 1

Номер варіа-нта	Забруд-нююча речовина	Концентрація, (q) мг/м^3									
1	2	3									
1	CO	2,9	3,1	1,95	4,7	2,3	3,3	4,8	2,85	4,1	4,6
	Пил	0,1	0,35	0,2	0,29	0,23	0,41	0,38	0,28	0,47	0,32
	SO_2	0,22	0,35	0,41	0,17	0,21	0,32	0,28	0,42	0,28	0,33
2	CO	2,6	3,2	1,95	4,7	2,3	3,3	4,8	2,85	4,1	4,6
	Пил	0,2	0,36	0,2	0,29	0,23	0,41	0,38	0,28	0,47	0,32
	SO_2	0,24	0,37	0,41	0,17	0,21	0,32	0,28	0,42	0,28	0,33
3	CO	2,6	3,2	1,85	4,6	2,3	3,3	4,8	2,85	4,1	4,6
	Пил	0,1	0,35	0,4	0,39	0,23	0,41	0,38	0,28	0,47	0,32
	SO_2	0,22	0,35	0,61	0,37	0,21	0,32	0,28	0,42	0,28	0,33
4	CO	2,9	3,1	1,95	4,7	2,5	3,6	4,8	2,85	4,1	4,6
	Пил	0,1	0,35	0,2	0,29	0,43	0,48	0,38	0,28	0,47	0,32
	SO_2	0,22	0,35	0,41	0,17	0,25	0,3	0,28	0,42	0,28	0,33
5	CO	2,9	3,1	1,95	4,7	2,3	3,3	4,5	3,85	4,1	4,6
	Пил	0,1	0,35	0,2	0,29	0,23	0,41	0,48	0,24	0,47	0,32
	SO_2	0,22	0,35	0,41	0,17	0,21	0,32	0,18	0,46	0,28	0,33
6	CO	2,9	3,1	1,95	4,7	2,3	3,3	4,8	2,85	4,9	4,1
	Пил	0,1	0,35	0,2	0,29	0,23	0,41	0,38	0,28	0,43	0,38
	SO_2	0,22	0,35	0,41	0,17	0,21	0,32	0,28	0,42	0,38	0,43
7	CO	2,5	3,2	1,95	4,7	2,8	3,3	4,8	2,85	4,9	4,1
	Пил	0,48	0,35	0,26	0,29	0,23	0,41	0,38	0,28	0,43	0,38
	SO_2	0,23	0,45	0,41	0,17	0,21	0,32	0,28	0,42	0,38	0,43
8	CO	3,9	3,1	1,9	4,7	2,3	3,3	4,8	2,85	4,9	4,1
	Пил	0,7	0,35	0,25	0,29	0,23	0,41	0,38	0,28	0,43	0,38
	SO_2	0,22	0,45	0,41	0,17	0,26	0,32	0,28	0,42	0,38	0,43
9	CO	3,3	3,1	1,8	4,7	2,3	3,3	4,8	2,85	4,9	4,1
	Пил	0,7	0,35	0,2	0,29	0,23	0,41	0,38	0,28	0,43	0,38
	SO_2	0,37	0,46	0,41	0,17	0,26	0,32	0,28	0,42	0,38	0,43
10	CO	3,2	3,6	1,8	4,7	2,8	3,3	4,8	2,85	4,9	4,1
	Пил	0,48	0,36	0,2	0,29	0,23	0,41	0,38	0,28	0,43	0,38
	SO_2	0,35	0,44	0,41	0,17	0,36	0,32	0,28	0,42	0,38	0,43

Продовження таблиці 13

1	2	3									
11	CO	2,9	3,1	1,95	4,7	2,3	3,3	4,8	2,85	4,1	4,6
	Пил	0,1	0,35	0,2	0,29	0,23	0,41	0,38	0,28	0,47	0,32
	SO_2	0,22	0,35	0,41	0,17	0,21	0,32	0,28	0,42	0,28	0,33
12	CO	2,6	3,2	1,95	4,7	2,3	3,3	4,8	2,85	4,1	4,6
	Пил	0,2	0,36	0,2	0,29	0,23	0,41	0,38	0,28	0,47	0,32
	SO_2	0,24	0,37	0,41	0,17	0,21	0,32	0,28	0,42	0,28	0,33
13	CO	2,6	3,2	1,85	4,6	2,3	3,3	4,8	2,85	4,1	4,6
	Пил	0,1	0,35	0,4	0,39	0,23	0,41	0,38	0,28	0,47	0,32
	SO_2	0,22	0,35	0,61	0,37	0,21	0,32	0,28	0,42	0,28	0,33
14	CO	2,9	3,1	1,95	4,7	2,5	3,6	4,8	2,85	4,1	4,6
	Пил	0,1	0,35	0,2	0,29	0,43	0,48	0,38	0,28	0,47	0,32
	SO_2	0,22	0,35	0,41	0,17	0,25	0,3	0,28	0,42	0,28	0,33
15	CO	2,9	3,1	1,95	4,7	2,3	3,3	4,5	3,85	4,1	4,6
	Пил	0,1	0,35	0,2	0,29	0,23	0,41	0,48	0,24	0,47	0,32
	SO_2	0,22	0,35	0,41	0,17	0,21	0,32	0,18	0,46	0,28	0,33
16	CO	2,9	3,1	1,95	4,7	2,3	3,3	4,8	2,85	4,9	4,1
	Пил	0,1	0,35	0,2	0,29	0,23	0,41	0,38	0,28	0,43	0,38
	SO_2	0,22	0,35	0,41	0,17	0,21	0,32	0,28	0,42	0,38	0,43
17	CO	2,5	3,2	1,95	4,7	2,8	3,3	4,8	2,85	4,9	4,1
	Пил	0,48	0,35	0,26	0,29	0,23	0,41	0,38	0,28	0,43	0,38
	SO_2	0,23	0,45	0,41	0,17	0,21	0,32	0,28	0,42	0,38	0,43
18	CO	3,9	3,1	1,9	4,7	2,3	3,3	4,8	2,85	4,9	4,1
	Пил	0,7	0,35	0,25	0,29	0,23	0,41	0,38	0,28	0,43	0,38
	SO_2	0,22	0,45	0,41	0,17	0,26	0,32	0,28	0,42	0,38	0,43
19	CO	3,3	3,1	1,8	4,7	2,3	3,3	4,8	2,85	4,9	4,1
	Пил	0,7	0,35	0,2	0,29	0,23	0,41	0,38	0,28	0,43	0,38
	SO_2	0,37	0,46	0,41	0,17	0,26	0,32	0,28	0,42	0,38	0,43
20	CO	3,2	3,6	1,8	4,7	2,8	3,3	4,8	2,85	4,9	4,1
	Пил	0,48	0,36	0,2	0,29	0,23	0,41	0,38	0,28	0,43	0,38
	SO_2	0,35	0,44	0,41	0,17	0,36	0,32	0,28	0,42	0,38	0,43
21	CO	2,9	3,1	1,95	4,7	2,3	3,3	4,8	2,85	4,1	4,6
	Пил	0,1	0,35	0,2	0,29	0,23	0,41	0,38	0,28	0,47	0,32
	SO_2	0,22	0,35	0,41	0,17	0,21	0,32	0,28	0,42	0,28	0,33

Закінчення таблиці 13

1	2	3									
22	CO	2,6	3,2	1,95	4,7	2,3	3,3	4,8	2,85	4,1	4,6
	Пил	0,2	0,36	0,2	0,29	0,23	0,41	0,38	0,28	0,47	0,32
	SO_2	0,24	0,37	0,41	0,17	0,21	0,32	0,28	0,42	0,28	0,33
23	CO	2,6	3,2	1,85	4,6	2,3	3,3	4,8	2,85	4,1	4,6
	Пил	0,1	0,35	0,4	0,39	0,23	0,41	0,38	0,28	0,47	0,32
	SO_2	0,22	0,35	0,61	0,37	0,21	0,32	0,28	0,42	0,28	0,33
24	CO	2,9	3,1	1,95	4,7	2,5	3,6	4,8	2,85	4,1	4,6
	Пил	0,1	0,35	0,2	0,29	0,43	0,48	0,38	0,28	0,47	0,32
	SO_2	0,22	0,35	0,41	0,17	0,25	0,3	0,28	0,42	0,28	0,33
25	CO	2,9	3,1	1,95	4,7	2,3	3,3	4,5	3,85	4,1	4,6
	Пил	0,1	0,35	0,2	0,29	0,23	0,41	0,48	0,24	0,47	0,32
	SO_2	0,22	0,35	0,41	0,17	0,21	0,32	0,18	0,46	0,28	0,33

Завдання 3. Виконати оцінку рівня забруднення атмосферного повітря у місті А та у місті Б, якщо концентрація забруднюючих речовин така:

Назва речовини	Концентрація (q), мг/м^3	
	Місто А	Місто Б
Свинець	0,000 35	0,000 3
Бензол	0,06	0,08
Азоту двоокис	0,045	0,035

Розв'язання

Щодо виконання оцінки рівня забруднення повітря у містах А та Б, треба розрахувати комплексні індекси забруднення атмосфери (КІЗА, I_n) у місті А та у місті Б. КІЗА розраховується за формулою (11):

$$I_n = \sum_{i=1}^{n} I_i ,$$

де I_i – індекс забруднення забруднюючою речовиною;

$$I_i = \left(\frac{\overline{q}}{ГДК_{с.с.}}\right)^{c_i}$$

де c_i – константа. яка має значення залежно від класу небезпеки речовини:

1 кл. – 1,7; 2 кл. – 1,3; 3 кл. – 1,0; 4 кл. – 0,9.

Ця константа дозволяє призвести ступінь шкідливості і-тої речовини до ступеня шкідливості двоокису сірки.

1. Розрахунок I_i у місті А:

$$I_{свинець} = (\frac{0,00035}{0,0003})^{1,7} = 1,0949; \qquad I_{бензол} (\frac{0,06}{0,1})^{1,3} = 0,675; \qquad I_{NO2} (\frac{0,045}{0,04})^{1,3} = 1,0948.$$

Розрахунок I_i у місті Б:

$$I_{свинець} = (\frac{0,00035}{0,003})^{1,7} = 1;0 \qquad I_{бензол} (\frac{0,08}{0,1})^{1,3} = 0,842; \qquad I_{NO2} (\frac{0,035}{0,04})^{1,3} = 0,902.$$

2. Розрахунок комплексного індексу забруднення атмосфери, I_n (КІЗА):

місто А – I_n = 1,094 9 + 0,675 + 1,094 8 = 2,864 7;

місто Б – I_n = 1 + 0,842 + 0,902 = 2,744

Отже, значення КІЗА у місті А має більше значення, тому і рівень забруднення атмосферного повітря більший, ніж у місті Б.

Контрольні питання

1. Дайте визначення граничнодопустимої концентрації забруднюючої речовини в атмосферному повітрі.
2. Дайте визначення максимально разової граничнодопустимої концентрації забруднюючої речовини в атмосферному повітрі.
3. Дайте визначення середньодобової граничнодопустимої концентрації забруднюючої речовини в атмосферному повітрі.
4. Які принципи залягають при затвердженні величин граничнодопустимих концентрацій забруднюючих речовин в атмосферному повітрі та в робочій зоні.
5. Поясніть, що таке ефект сумації та як він враховується.
6. Що таке ОБРВ?
7. На який строк затверджуються ГДК(граничнодопустима концентрація) та ОБРВ (орієнтовно безпечний рівень дії)?
8. У яких одиницях вимірюються ГДК та ОБРВ?
9. Як визначається ГДК забруднюючої речовини в атмосферному повітрі рекреаційної зони?
10. Перелічіть категорії ГДК.
11. Поясніть, що таке моніторинг атмосферного повітря ?
12. Які бувають програми спостережень?
13. Перелічіть пости спостережень.
14. Дайте визначення параметра споживання повітря, $ПВ_т$, $ПВ_р$.

15. Перелічіть завдання, які вирішують автоматизовані системи контролю атмосферного повітря (АСКАП).

16. Дайте визначення індексу забруднення повітря окремою речовиною.

17. Поясніть, що таке комплексний індекс забруднення атмосфери.

18. Назвіть статистичні характеристики, які характеризують ступінь змінення концентрації забруднюючих речовин.

3 Основи утворювання та процеси формування викидів забруднюючих речовин в атмосферне повітря

1.3 Приклади розв'язання типових завдань та варіанти завдань для самостійної роботи студентів

Завдання 1. Розрахувати кількість викидів забруднюючих речовин в атмосферне повітря за рік ливарним виробництвом під час виплавляння сталі у електродугових печах ємністю 12 т. Очищення від пилу дорівнює η = 95 %, від оксидів азоту η = 30 %. Процес плавлення – плавка легованої сталі. Кількість робочих днів за рік – 250.

Розв'язання

Кількість викидів забруднюючих речовин визначається за формулою:

$$П = q\ \beta \cdot Д \cdot (1 - \eta) \cdot \tau, \qquad (16)$$

де q – питомий викид забруднюючої речовини, кг/т (визначається за табл. 14); $q_{пилу}$ = 8,7 кг/т; q_{co} = 1,5 кг/т; q_{NOx} = 0,29 кг/т.;

β – коефіцієнт, який враховує умови плавлення, (визначається за табл. 15 і β = 0,85).

Таблиця 14 – Питоме виділення забруднюючих речовин з електродугових печей q, кг/т

Ємність печі, т	Виплавка сталі				Виплавка чавуну			
	Потужність, т/ч	q, кг/т			Потужність, т/ч	q, кг/т		
		пил	CO	NO_x		пил	CO	NO_x
0,5	0,33	9,9	1,1	0,27	-	–	–	–
1,5	0,94	9,8	1,2	0,26	-	–	–	–
3	1,56	9,5	1,3	0,26	1,65	9,5	1,3	0,26
5	2,0	9,4	1,3	0,26	2,5	9,4	1,3	0,26
6	2,7	9,2	1,4	0,27	2,8	9,2	1,4	0,27
10	3	8,8	1,4	0,27	4,5	8,8	1,4	0,27
12	3,42	8,7	1,5	0,29	5,1	8,7	1,5	0,29
20	5,9	8,1	1,5	0,29	7,0	8,1	1,5	0,29
25	6,2	7,6	1,5	0,29	8,0	7,6	1,5	0,29

Таблиця 15 – Значення коефіцієнту β

Умови плавки	Для сталі	Для чавуну
Кислий процесс	1	1
Основний процесс	0,8	0,67
Використання кисню	1,15	1,1
Плавка легірованої сталі	0,85	–
Попередній нагрів шихти до 400 ^{0}C	–	1,22

Д – продуктивність плавильного агрегату, т/год. Для печі ємністю 12 т Д = 3,42 т/год;

η – ступінь очистки(%), або частки одиниці;

$П_{пилу} = 8,7 \cdot 0,85 \cdot 3,42 \cdot (1 – 0,95) \cdot 6 \cdot 250 \cdot 10^{-3}$, т/рік;

$П_{co} = 1,5 \cdot 0,85 \cdot 3,42 \cdot (1 – 0) \cdot 6 \cdot 250 \cdot 10^{-3}$, т/рік;

$П_{NOx} = 0,29 \cdot 0,85 \cdot 3,42 \cdot (1 – 0,3) \cdot 6 \cdot 250 \cdot 10^{-3}$, т/рік.

Варіанти до розрахунку завдання 1 подано в таблиці 16.

Таблиця 16 – Вихідні дані до завдання 1

Номер варіанта	Вид плавильного агрегату	Продуктивність, т/годину або ємність, т	Назва металу, який виробляється	Вид плавки	Термін роботи обладнання: годин, год/рік	Ступінь очистки, %
1	2	3	4	5	6	7
1	Відкрита вагранка	2	чавун	Процес кислий	3 500	η_{co} – 90, $\eta_{пил}$ – 85
2	Відкрита вагранка	3	чавун	Основний процес	3 500	η_{co} – 85 $\eta_{пил}$ – 90
3	Відкрита вагранка	4	чавун	Використання кисню	3 500	η_{co} – 80 $\eta_{пил}$ – 85
4	Відкрита вагранка	5	чавун	Процес кислий	3 500	η_{co}– 65 $\eta_{пил}$ – 85
5	Відкрита вагранка	7	чавун	Основний процес	3 500	η_{co}– 75 $\eta_{пил}$ – 80
6	Відкрита вагранка	10	чавун	Використання кисню	3 500	η_{co} – 75 $\eta_{пил}$ – 85
7	Відкрита вагранка	15	чавун	Процес кислий	14год/добу, 250днів	η_{co} – 65 $\eta_{пил}$ – 85
8	Відкрита вагранка	20	чавун	Основний процес	14год/добу, 250днів	η_{co} – 60 $\eta_{пил}$ – 90
9	Відкрита вагранка	25	чавун	Використання кисню	14год/добу, 250днів	η_{co} – 80 $\eta_{пил}$ – 85
10	Електроду-гова пічь	0,5	сталь	Процес кислий	14год/добу, 250днів	$\eta_{пил}$ – 85
11	Електроду-гова пічь	1,5	сталь	Основний процес	14год/добу, 250днів	η_{co} – 80

Продовження таблиці 16

1	2	3	4	5	6	7
12	Електродугова пічь	3	сталь	Використання кисню	14год/добу, 250днів	$\eta_{пил}$ – 75
13	Електродугова пічь	5	сталь	Процес кислий	14год/добу, 250днів	η_{co} – 85
14	Електродугова пічь	6	сталь	Основний процес	14год/добу, 250днів	η_{co} – 60 $\eta_{пил}$ – 90
15	Електродугова пічь	10	сталь	Використання кисню	14год/добу, 250днів	η_{co} – 75 $\eta_{пил}$ – 85
16	Електродугова пічь	12	сталь	Процес кислий	14год/добу, 250днів	η_{co} – 90
17	Електродугова пічь	20	сталь	Основний процес	14год/добу, 250днів	$\eta_{пил}$ – 75
18	Електродугова пічь	25	сталь	Використання кисню	14год/добу, 250днів	η_{co} – 75
19	Відкрита вагранка	2	чавун	Процес кислий	14год/добу, 250днів	η_{co} – 90, $\eta_{пил}$ – 85
20	Відкрита вагранка	3	чавун	Основний процес	14год/добу, 250днів	η_{co} – 85 $\eta_{пил}$ – 90
21	Відкрита вагранка	4	чавун	Використання кисню	14год/добу, 250днів	η_{co} – 80 $\eta_{пил}$ – 85
22	Відкрита вагранка	5	чавун	Процес кислий	14год/добу, 250днів	η_{co} – 65 $\eta_{пил}$ – 85
23	Відкрита вагранка	7	чавун	Основний процес	14год/добу, 250днів	η_{co} – 75 $\eta_{пил}$ – 80
24	Електродугова пічь	0,5	сталь	Процес кислий	14год/добу, 250днів	$\eta_{пил}$ – 85
25	Електродугова пічь	1,5	сталь	Основний процес	14год/добу, 250днів	η_{co} – 80

Завдання 2. Розрахувати кількість викидів забруднюючих речовин в атмосферне повітря за рік під час ручного дугового зварювання. Кількість використаних електродів складає 20 кг/зміну, марка електродів АНВ – 17, кількість робочих днів за рік – 250.

Розв'язання

Кількість викидів визначається за формулою:

$$П = q \cdot m \cdot \tau, \qquad (17)$$

де q – питомий викид забруднюючої речовини, г/кг електродів (визначається за табл. № 17.), з таблиці: q_{Fe2O3}=11,98 г/кг; q_{MnO2} = 0,71 г/кг; q_{Cr2O3} = 1,35 г/кг; q_{SiO2} = 1,43г/кг; q_{Ni2O} = 0,72г/кг; q_{HF} = 2,7 г/кг,. $Q_{фториди\ добре/погано\ розч.}$ = 1,14/6,5 г/кг.;

m – кількість використаних електродів, кг/зміну або за годину, або за рік

Таблиця 17 – Питоме виділення забрунюючих речовин в атмосферу при зварювальних роботах

Марка ефектроду	Питомий викид, г/кг								
	Тверді частки						Газоподібні		
	Заліза оксид (ш), Fe_2O_3	Марганцю оксид, MnO_2	Хрому оксид, Cr_2O_3	Кремнію оксид, SiO_2	Інші		Водород фтористий (HF)	Азоту оксид (NOx)	Вуглецю оксид (CO)
					Найменування	Кількість			
1	2	3	4	5	6	7	8	9	10
Ручне дугове зварювання електродами									
АНВ-17	19,98	0,71	1,35	1,43	Нікелю оксид	0,72	2,7	–	–
					Фториди добре/ погано розчинні	1,14/6,5	–	–	–
АНО-33	7,50	0,75	–	0,28	Фториди добре/ погано розчинні	0,6/1,4	0,03	–	–
АНП-8	9,68	1,05	0,57	2,69	Фториди добре/ погано розчинні	1,34/1,75	0,7	–	–

Продовження таблиці 17

1	2	3	4	5	6	7	8	9	10
АНТМ-17	7,7	0,29	0,54	2,25	Фториди добре/ погано розчинні	1,2/1,48	0,01	–	–
УОНИ-13/75	14,9	1,09	–	1,0	Фториди добре/ погано розчинні	4,8/2,7	1,26	2,7	13,3
ЗА-606/11	9,72	0,68	0,6				0,004	1,3	1,4
Є48 – М/18	8,57	1,0	1,43	–	Фториди добре/ погано розчинні	0,75/1,5	0,001	–	–

$П_{Fe2O3} = 11,98 \cdot 20 \cdot 250 \cdot 10^{-6}$, т/рік

$П_{MnO2} = 0,71 \cdot 20 \cdot 250 \cdot 10^{-6}$, т/рік і т.д.

Варіанти для розрахунку завдання 2 подано в таблиці 18.

Таблиця 18 – Вихідні дані до завдання 2

Номер варіанта	Вид зварювання металу	Кількість використа-них електродів, кг	Термін виконання робіт
1	2	3	4
1	Ручне дугове (марка електродів АНО -33)	15/зміну	2 зміни, 250 днів
2	Ручне дугове (марка електродів АНВ -17)	25/зміну	1 зміна, 250 днів
3	Ручне дугове (марка електродів Э48-М/18)	18/зміну	2 зміни, 250 днів
4	Ручне дугове (марка електродів АНП - 8)	19/зміну	1 зміна, 250 днів
5	Ручне дугове (марка електродів ЗА - 606/11)	28/зміну	2 зміни, 250 днів
6	Ручне дугове (марка електродів АНО -33)	16/зміну	1 зміна, 250 днів
7	Ручне дугове (марка електродів АНВ -17)	22/зміну	2 зміни, 250 днів
8	Ручне дугове (марка електродів Э48-М/18)	23/зміну	1 зміна, 250 днів
9	Ручне дугове(марка електродів АНП - 8)	19/зміну	2 зміни, 250 днів
10	Ручне дугове (марка електродів ЗА - 606/11)	17/зміну	1 зміна, 250 днів
11	Ручне дугове (марка електродів АНО -33)	23/зміну	2 зміни, 250 днів
12	Ручне дугове (марка електродів АНВ -17)	21/зміну	1 зміна, 250 днів
13	Ручне дугове (марка електродів Э48-М/18)	15/зміну	2 зміни, 250 днів
14	Ручне дугове (марка електродів АНП -8)	25/зміну	1 зміна, 250 днів

Продовження таблиці 18

1	2	3	4
15	Ручне дугове (марка електродів ЗА - 606/11)	18/зміну	2 зміни, 250 днів
16	Ручне дугове (марка електродів АНО -33)	19/зміну	1 зміна, 250 днів
17	Ручне дугове (марка електродів АНВ -17)	28/зміну	2 зміни, 250 днів
18	Ручне дугове (марка електродів Э48-М/18)	16/зміну	1 зміна, 250 днів
19	Ручне дугове (марка електродів АНП -8)	22/зміну	2 зміни, 250 днів
20	Ручне дугове (марка електродів ЗА - 606/11)	23/зміну	1 зміна, 250 днів
21	Ручне дугове (марка електродів АНО -33)	19/зміну	2 зміни, 250 днів
22	Ручне дугове (марка електродів АНВ -17)	17/зміну	1 зміна, 250 днів
23	Ручне дугове (марка електродів Э48-М/18)	23/зміну	2 зміни, 250 днів
24	Ручне дугове (марка електродів АНП -8)	21/зміну	1 зміна, 250 днів
25	Ручне дугове (марка електродів ЗА - 606/11)	19/зміну	2 зміни, 250 днів

Завдання 3. Розрахувати кількість викидів забруднюючих речовин в атмосферне повітря за рік під час плазмового різання металу. Товщина листу складає 10 мм, довжина шва – 22 м / зміну, кількість робочих днів за рік – 250.

Розв'язання

Кількість викидів визначається за формулою (17):

$$П = q \cdot m \cdot \tau,$$

де q – питомий викид забруднюючої речовини, г/м довжини шву (визначається за табл. 19).

Таблиця 19 – Питоме виділення забрунюючих речовин в атмосферу при різанні сталі

Товщина листа, мм	Пил, г/м	CO, г/м	NO_x, г/м
Газове різання сталі			
5	2,25	1,5	1,18
10	4,5	2,18	2,2
15	9	2,93	2,4
Плазменне різання сталі вуглеводної низьколегірованої			
10	4,1	1,4	6,8
14	6	2	10
20	10	2,5	14

за таблицею, $q_{пилу} = 4,1$ г/м; $q_{co} = 1,4$ г/м; $q_{Nox} = 6,8$ г/м;

m – довжина шва, м;

$П_{пилу} = 4,1 \cdot 22 \cdot 250 \cdot 10^{-6}$ 0,022 5 т/рік;

$П_{co} = 1,4 \cdot 22 \cdot 250 \cdot 10^{-6} = 0,007\ 7$ т/рік;

$П_{NOx} = 6,8 \cdot 22 \cdot 250 \cdot 10^{-6} = 0,037\ 4$ т/рік.

Варіанти для розрахунків завдання 3 подано в таблиці 20.

Таблиця 20 – Вихідні дані до завдання 3

Номер варіанта	Вид різання	Довжина шву,м/зміну/ товщина листа	Термін виконання робіт	Номер варіанта	Вид різання	Довжина шву,м/зміну/ товщина листу	Термін виконання робіт
1	2	3	4	5	6	7	8
1	Газове	10/5	2 зміни, 250 днів	14	Газове	25/10	1 зміна, 250 днів
2	Газове	20/10	1 зміна, 250 днів	15	Газове	10/15	2 зміни, 250 днів
3	Газове	15/15	2 зміни, 250 днів	16	Плазменне	22/10	1 зміна, 250 днів
4	Плазменне	12/10	1 зміна, 250 днів	17	Плазменне	19/14	2 зміни, 250 днів
5	Плазменне	18/14	2 зміни, 250 днів	18	Плазменне	24/20	1 зміна, 250 днів
6	Плазменне	25/20	1 зміна, 250 днів	19	Газове	15/5	2 зміни, 250 днів
7	Газове	15/5	2 зміни, 250 днів	20	Плазменне	25/20	1 зміна, 250 днів
8	Газове	25/10	1 зміна, 250 днів	21	Плазменне	18/14	2 зміни, 250 днів
9	Газове	10/15	2 зміни, 250 днів	22	Плазменне	12/10	1 зміна, 250 днів
10	Плазменне	22/10	1 зміна, 250 днів	23	Газове	15/15	2 зміни, 250 днів
11	Плазменне	19/14	2 зміни, 250 днів	24	Газове	20/10	1 зміна, 250 днів
12	Плазменне	24/20	1 зміна, 250 днів	25	Газове	10/5	2 зміни, 250 днів
13	Газове	15/5	2 зміни, 250 днів	–	–	–	–

Завдання 4. Розрахувати кількість викидів забруднюючих речовин в атмосферне повітря за рік внаслідок механічного оброблення металів, якщо у цеху працює:

– два токарних верстати, які охолоджуються емульсором, очищення від пилу складає 80 % (η);

– заточувальний верстат з діаметром круга d = 300 мм очищення від пилу складає 90 % (η);

– час роботи обладнання – 1 зміна / 6 годин, 250 днів на рік.

Розв'язання

Кількість викидів визначається за формулою:

$$П = q\ (1 - \eta)\ \tau, \qquad (18)$$

де q – питомий викид забруднюючої речовини, г/годину; мг/годину, визначається за таблицями № 21, 22.

Таблиця 21 – Питомі викиди під час механічної обробки металів різанням

Обладнання	Встановлена потужність, кВт	При охолодженні маслом	При охолодженні емульсією		Пил, г/год
		аерозоль масла, г/год	аерозоль емульсолу, мг/год	пари води, кг/год	
Токарні станки малих та середніх розмірів	0,65 – 14	0,13 – 2,8	4 – 88	0,1 – 2,1	2 – 4
Фрезерувальні	2,8 – 14	0,56 – 2,8	17 – 88	0,4 – 2,1	15 – 25
Сверлильні	1 – 10	0,2 – 2,0	60 – 63	0,2 – 1,5	3 – 5

Таблиця 22 – Питоме виділення пилу при абразивній обробці

Обладнання	Діаметр шлифувального станка, мм	Питомі виділення пилу, г/год
Кругло-шліфовальній станок	150	117
	300	155
	400	180
	900	310
Заточний станок	100	30 - 40
	200	62 - 85
	300	110 - 135

1. Кількість викидів від токарних верстатів, т/рік :

$$П_{а.емульс.} = 2{\cdot}88{\cdot}(1 - 0)\ 6{\cdot}250{\cdot}10^{-9},$$

$$П_{пил} = 2{\cdot}4{\cdot}(1 - 0{,}8)\ 6{\cdot}250{\cdot}10^{-6}\ .$$

2. Кількість викидів від заточувального верстату:

$$П_{пил\ SiO2} = 135\ (1 - 0{,}9)\ 6{\cdot}250{\cdot}10^{-6}.$$

Усього: $П_{а.емульс.}$ = ….т/рік; $П_{пил}$ = …. т/рік; $П_{пил\ SiO2}$ = …. т/рік

Завдання 5. Розрахувати кількість викидів забруднюючих речовин в атмосферне повітря за рік виробництвом меблевої фабрики, якщо: у столярному

цеху працюють два круглопильних верстати, один стругальний та два шлифувальних, очищення від пилу η = 80 %; $К_{по}$ = 0,85;$К_{смо}$ = 0,9.У цеху склеювання використовується смола ОФЖ-3011 у кількості $G_{см}$ = 0,9кг/годину; $К_2$ = 0,6; $К_3$ = 0,75. Під час оброблювання виробів використовується розчинник Р–5 у кількості $G_м$ = 0,5 кг/годину. Кількість робочих змін – 250 на рік, тривалість зміни – 8 годин.

Розв'язання

1. Кількість викидів пилу під час оброблення деревини визначається за формулою:

$$G = G_0 \cdot К_n \cdot К_{смо} \cdot (1 - К_{по}) \cdot \tau, \qquad (19)$$

де G_0 – середньогодинна кількість відходів пилу, кг/год., (табл. 23);

$К_n$ – коефіцієнт вмісту пиловидних відходів (табл. 23).

Таблиця 23 – Значення параметрів G_0 і K_n

Станок	Коефіцієнт використання машинного часу	G_0, кг/год	K_n
Круглопільний, УП	0,7	21	0,3
Стругальний, СФ-4	0,9	97	0,25
Шлифувальний, ШЛ2Д	0,7	4	0,95

Круглопиляльний станок , т/рік:

$G_{пил} = 2 \cdot 21 \cdot 0,3 \cdot 0,9 \cdot (1–0,85) \cdot 8 \cdot 250 \cdot 10^{-3}$.

Стругальний станок, т/рік :

$G_{пил} = 97 \cdot 0,25 \cdot 0,9 \cdot (1–0,85) \cdot 8 \cdot 250 \cdot 10^{-3}$.

Шліфувальний станок, т/рік :

$G_{пил}=2 \cdot 4 \cdot 0,95 \cdot 0,9 \cdot (1–0,85) \cdot 8 \cdot 250 \cdot 10^{-3}$.

Усього пилу: $G_п$ =....т/рік

2. Кількість викидів під час склеювання визначається за формулою:

$$G = G_{см} \cdot К_1 \cdot (1 - К_2) \cdot К_3 \cdot 10^{-2} \cdot 10^{-3} \cdot \tau, \qquad (20)$$

де $К_1$ – вміст формальдегіду, фенолу у складі смоли, залежить від марки смоли,(табл.. 24). $К_1$ = 1,0 % – формальдегід; $К_1$ = 2,5 % – фенол.

Таблиця 24 – Вміст вільного формальдегиду й фенолу у складі смоли $К_1$

Марка смоли	Вміст формальдегіду, %	Вміст фенолу, %
МФ	3 – 4	–
ПМФ	1,0	–
ОФЖ - 3011	1,0	2,5

$К_2$ – кількість фенолу, формальдегіду, яка залишається у готовій продукції (виробництво меблів – $К_2$ = 0,7; виробництво ДСП – $К_2$ = 0,6; виробництво фанери – $К_2$ = 0,5);

$К_3$ – характерна кількість речовин, яка виділяється на відповідних виробничих ділянках. (Сушіння шпону – $К_3$ = 0,75; склад готової продукції – $К_3$ = 0,01);

$G_{форм} = 0,9 \cdot 1,0 \cdot (1 - 0,6) \cdot 0,75 \cdot 8 \cdot 250 \cdot 10^{-2} \cdot 10^{-}3$, т/рік;

$G_{фенол} = 0,9 \cdot 2,5 \cdot (1 - 0,6) \cdot 0,75 \cdot 8 \cdot 250 \cdot 10^{-2} \cdot 10^{-3}$, т/рік.

4. Кількість викидів під час оброблювання визначається за формулою:

$$G = 0,8 \cdot G_м \cdot К_к \, 10^{-2} \cdot 10^{-3} \cdot \tau, \qquad (21)$$

де $К_к$ – вміст розчинника, який входить до складу матеріалу, яким ведеться об роблювання (табл. 25).

Таблиця 25 – Склад розчинників

Компоненти	Р-4	Р-5	РКБ-1
	склад, %		
Ацетон	26	30	-
Бутілацетат	12	30	50
Бутіловий спирт	–	–	50
Ксілол	–	40	–
Толуол	62	–	–

Для ацетону $К_к$ = 30 %; бутилацетату $К_к$ = 30 %; ксилолу $К_к$ = 30 %;

$G_{ацетон} = 0,8 \cdot G_м \cdot К_к \, 10^{-2} \cdot 10^{-3} = 0,8 \cdot 0,5 \cdot 0,3 \cdot 8 \cdot 250 \cdot 10^{-2} \cdot 10^{-3}$, т/рік;

$G_{бутілацетат} = 0,8 \cdot G_м \cdot К_к \, 10^{-2} \cdot 10^{-3} = 0,8 \cdot 0,5 \cdot 0,3 \cdot 8 \cdot 250 \cdot 10^{-2} \cdot 10^{-3}$, т/рік;

$G_{ксилол} = 0,8 \cdot G_м \cdot К_к \, 10^{-2} \cdot 10^{-3} = 0,8 \cdot 0,5 \cdot 0,4 \cdot 8 \cdot 250 \cdot 10^{-2} \cdot 10^{-3}$, т/рік.

Завдання 6. Розрахувати кількість викидів забруднюючих речовин в атмосферне повітря за рік під час фарбування при нанесенні покриття пневмоелектричним розпилюванням. Частка розчинника у фарбі 50 %. Робота відбувається у дві зміни, кількість змін за рік – 250.

Розв'язання

1. Кількість викидів аерозолю фарби визначається за формулою:

$$П_а = m_к \cdot \delta_а \cdot 10^{-2} \cdot \tau \text{ ; } П = 70 \cdot 3{,}5 \cdot 10^{-2} \cdot 2 \cdot 250 \cdot 10^{-3} \text{ т/рік.} \quad (22)$$

2. Кількість викидів парів розчину під час нанесення покриття визначається за формулою:

$$П_р = m_к \cdot f_р \cdot \delta_р' \cdot 10^{-4} \cdot \tau; \; П_р = 70 \cdot 50 \cdot 20 \cdot 10^{-4} \cdot 2 \cdot 250 \cdot 10^{-3} \text{ т/рік.} \quad (23)$$

3. Кількість викидів парів розчину під час сушіння визначається за формулою:

$$П_р = m_к \cdot f_р \cdot \delta_р'' \cdot 10^{-4} \cdot \tau; \; П_р = 70 \cdot 50 \cdot 80 \cdot 10^{-4} \cdot 2 \cdot 250 \cdot 10^{-3} \text{ т/рік.} \quad (24)$$

Контрольні питання

1. Наведіть перелік продуктів згоряння палива (вугілля) у котельні.
2. Наведіть перелік продуктів згоряння палива (мазута) у котельні.
3. Проаналізуйте технологічний процес лакофарбування з точки зору забруднення атмосферного повітря.
4. Дайте якісний склад викидів забруднюючих речовин атмосферне повітря від гальванопокриття.
5. Проаналізуйте технологічний процес зварювання та різання металів з точки зору забруднення атмосферного повітря.
6. Наведіть джерела забруднення атмосферного повітря автотранспортом.
7. Проаналізуйте технологічний процес зварювання та різання металів з точки зору забруднення атмосферного повітря.

СПИСОК РЕКОМЕНДОВАНОЇ ЛІТЕРАТУРИ

1. Беликов С. Е. Котлы теплових электростанций и защита атмосферы / С. Е. Беликов, В. Р. Котлер. – М. : Аква – Терм, 2008. – 212 с.

2. Методика визначення «Викиди забруднюючих речовин в атмосферу від енергетичних установок». Затв. Міністерством палива та енергетики України та Міністерством екології та природних ресурсів України. – Київ, 2002. – 43 с.

3. Збірник показників емісії (питомих викидів) забруднюючих речовин в атмосферне повітря різними виробництвами. – Донецьк : Український науковий центр технічної екології ОАО «УкрНТЕК», 2004.– том 1–3.

4. Методика розрахунку викидів забруднюючих речовин від автомобільного транспорту. – Київ, 2000. – 14 с.

5. Экология города / Под ред. Ф. В. Стольберга. – Київ : Либра, 2000. – 464 с.

6. Справочник по пыле- и золоулавливанию / М. И. Биргер, А. Ю. Вальдберг, Б. И. Мягков и др. ; под общ. ред. А. А. Русанова. – [2-е изд., перераб. и доп.] – М. : Энергоатомиздат, 1983. – 312 с.

Виробничо-практичне видання

Методичні рекомендації
до організації самостійної роботи та проведення практичних занять
з навчальної дисципліни

«ПРИКЛАДНА АЕРОЕКОЛОГІЯ»

*(для студентів 3 курсу денної та заочної форм навчання
спеціальності 183 – Технології захисту навколишнього середовища)*

Укладачі: **БЄКЄТОВ** Володимир Єгорович,
ЄВТУХОВА Галина Петрівна

Відповідальний за випуск *Т. В. Дмитренко*

За авторською редакцією

Комп'ютерне верстання *І. В. Волосожарова*

План 2019, поз. 99 М.

Підп. до друку 22.05.2019. Формат 60×84/16.
Друк на ризографі. Ум. друк. арк. 1,2.
Тираж 50 пр. Зам. №

Видавець і виготовлювач:
Харківський національний університет
міського господарства імені О. М. Бекетова,
вул. Маршала Бажанова, 17, Харків, 61002.
Електронна адреса : rectorat@kname.edu.ua
Свідоцтво суб'єкта видавничої справи:
ДК № 5284 від 11.04.2017.